星美学園小学校過去類似問題

■常識

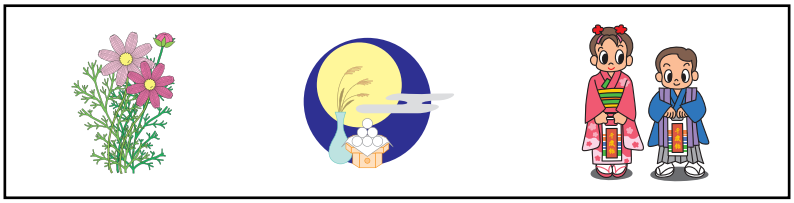

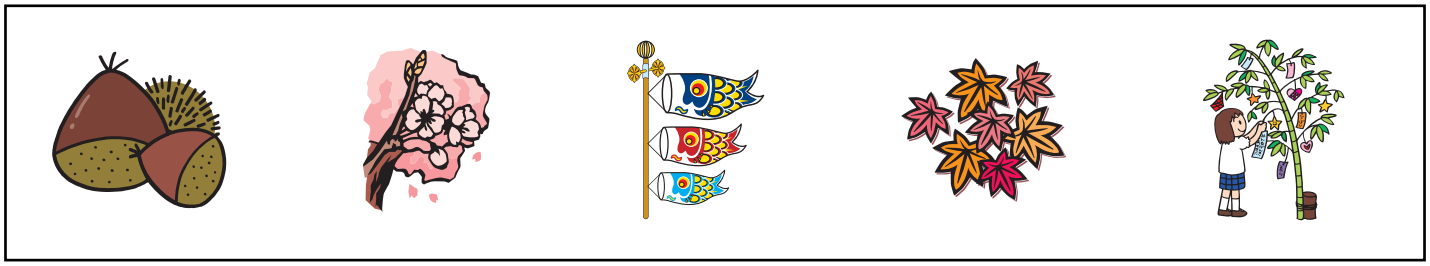

上の四角の中にある絵は同じ仲間です。下の四角の中で、上の四角の絵と仲間だと思うものすべてに○をつけましょう。

■図形（重ね）

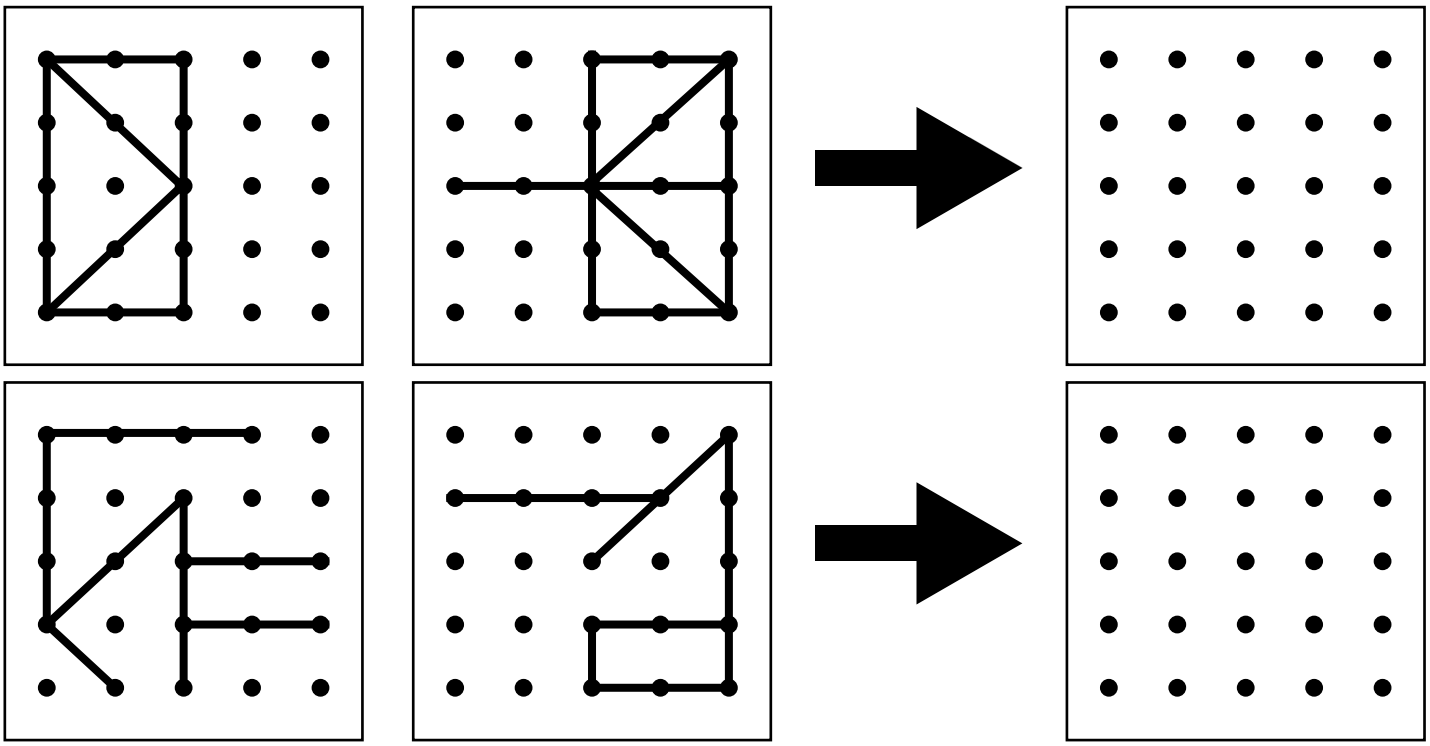

左と右の形を重ねた時に見える模様を、四角に書きましょう。

■推理（四方観察）

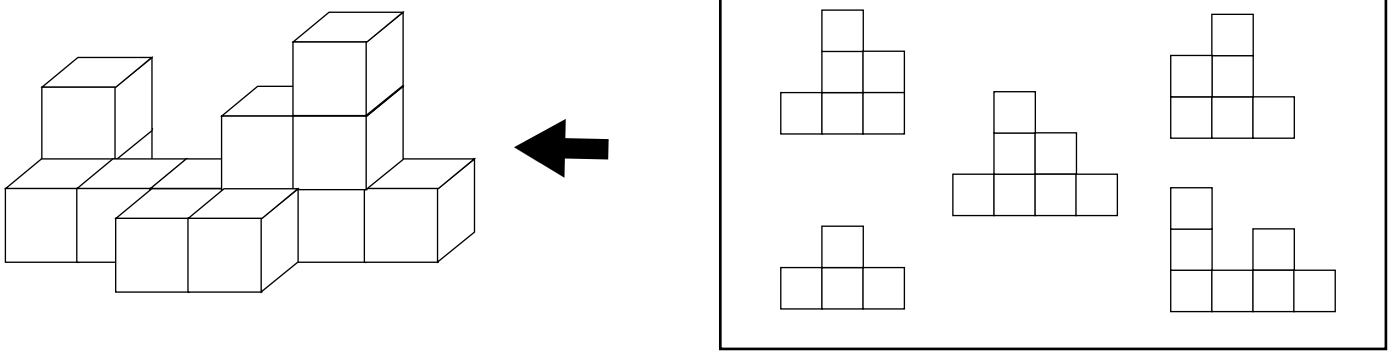

矢印の方向から見たとき、見える形に○をつけましょう。