開智学園総合部過去類似問題

■言語

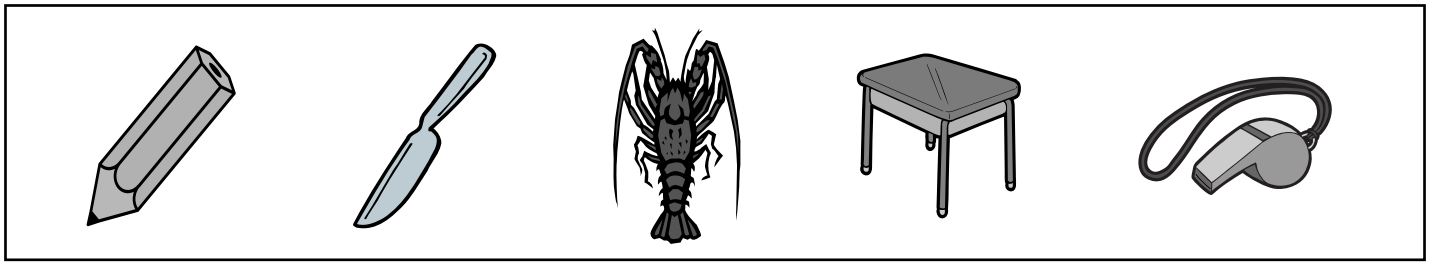

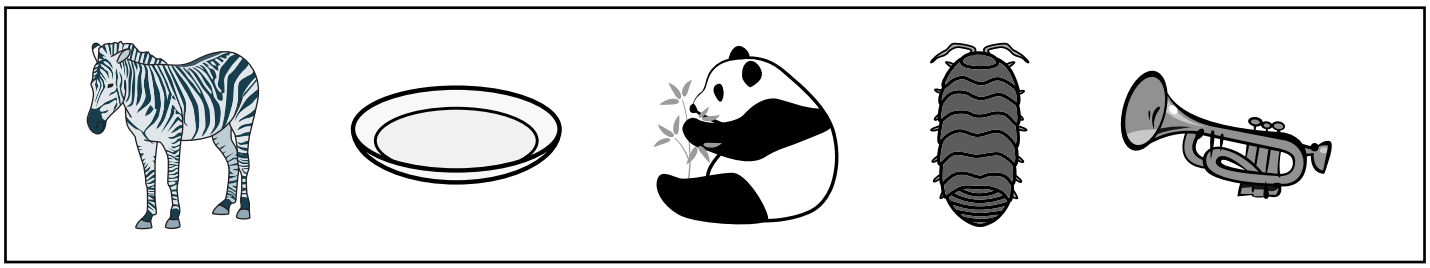

下の絵をしりとりで並べ替えたとき、一番最後になるものに○をつけましょう。

■数量

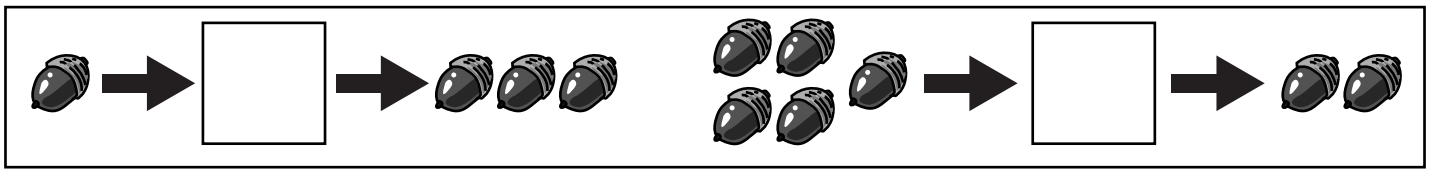

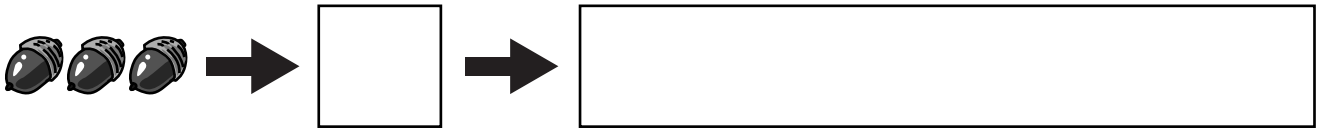

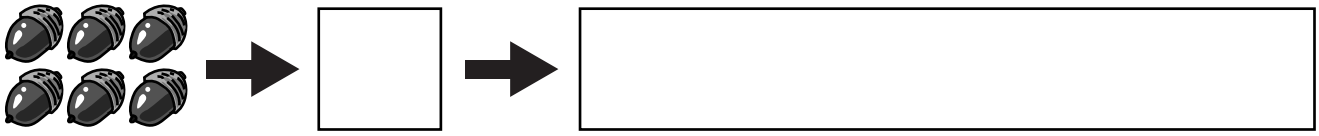

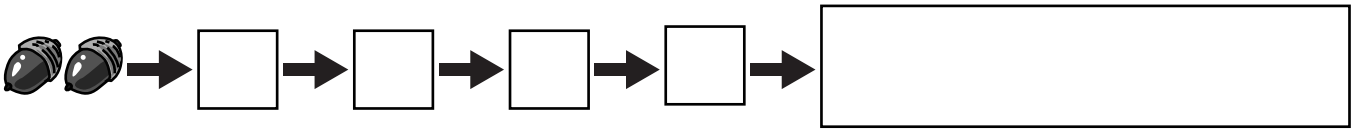

丸や三角の箱を通ると数が変わります。四角の中の○や△の箱をお約束通りに通ったら、ドングリの数はどうなりますか。その数だけ○を描きましょう。

■四方観察

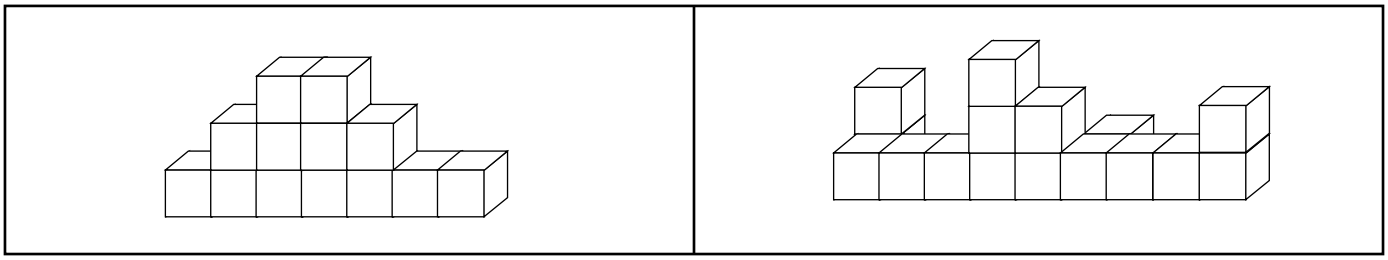

下の形は、積み木をいくつ使ってできていますか。その数だけ○を描きましょう。